CarGeek.Live

بسم الله الرحمن الرحیم

اتصال ماشینهای یدک کش

پایهٔ دهم ـ یازدهم

دورهٔ دوم متوسطه

شاخهٔ : کاردانش

زمینهٔ : کشاورزی

گروه تحصیلی :کشاورزی و غذا

رشته‌های مهارتی : کشت و کار مکانیزه، تعمیر سیستم انتقال نیروی هیدرولیک تراکتور،

تعمیر ماشین‌های ثابت کشاورزی

نام استاندارد مهارتی مبنا : راننده کشت مکانیزه

کد استاندارد متولی : ۷۴/۳/۱۷/ک

۶۳۱
/۳
الف۹۳۳ب/

بیرجندی، مجید

اتصال ماشینهای یدک‌کش/ مؤلفان :مجید بیرجندی، حمید احدی.ــ تهران : شرکت چاپ و نشر کتابهای درسی ایران.

۱۴۲ ص. : مصور. ــ (شاخهٔ کاردانش)

متون درسی شاخهٔ کاردانش گروه تحصیلی کشاورزی و غذا

برنامه‌ریزی و نظارت، بررسی و تصویب محتوا : کمیسیون برنامه‌ریزی و تألیف کتابهای درسی رشته‌های کشت و کار مکانیزه و ...، دفتر تألیف کتابهای درسی فنی و حرفه‌ای و کاردانش وزارت آموزش و پرورش.

۱. کشاورزی ــ ماشین‌آلات. ۲. یدک‌کش. الف. احدی، حمید. ب. ایران. وزارت آموزش و پرورش. دفتر تألیف کتابهای درسی فنی و حرفه‌ای و کاردانش. ج. عنوان. د. فروست.

CarGeek.Live

CarGeek.Live

وزارت آموزش و پرورش
سازمان پژوهش و برنامه‌ریزی آموزشی

نام کتاب : اتصال ماشینهای یدک‌کش ـ ۳۱۰۲۰۱ ـ ۳۱۱۲۰۱
پدیدآورنده : سازمان پژوهش و برنامه‌ریزی آموزشی
مدیریت برنامه‌ریزی درسی و تألیف : دفتر تألیف کتاب‌های درسی فنی و حرفه‌ای و کاردانش
شناسه افزوده برنامه‌ریزی و تألیف : مجید بیرجندی، حمید احدی (اعضای گروه تألیف)
مدیریت آماده‌سازی هنری : ادارهٔ کلّ نظارت بر نشر و توزیع مواد آموزشی
شناسه افزوده آماده‌سازی : علی نجمی (صفحه‌آرا) ـ علیرضا رضائی کر (طراح جلد)
نشانی سازمان : تهران : خیابان ایرانشهر شمالی ـ ساختمان شمارهٔ ۴ آموزش و پرورش (شهیدموسوی)
تلفن : ۹ـ۸۸۸۳۱۱۶۱ ، دورنگار : ۸۸۳۰۹۲۶۶، کد پستی : ۱۵۸۴۷۴۷۳۵۹
وب‌گاه : www.chap.sch.ir و www.irtextbook.ir
ناشر : شرکت چاپ و نشر کتاب‌های درسی ایران : تهران ـ کیلومتر ۱۷ جادهٔ مخصوص کرج ـ خیابان ۶۱ (دارو پخش)
تلفن : ۵ـ۴۴۹۸۵۱۶۱، دورنگار : ۴۴۹۸۵۱۶۰، صندوق پستی : ۱۳۹ـ ۳۷۵۱۵
چاپخانه : شرکت چاپ و نشر کتاب‌های درسی ایران «سهامی خاص»
سال انتشار و نوبت چاپ : چاپ سوم ۱۳۹۷

کلیه حقوق مادی و معنوی این کتاب متعلق به سازمان پژوهش و برنامه‌ریزی آموزشی وزارت آموزش و پرورش است و هرگونه استفاده از کتاب و اجزای آن به‌صورت چاپی و الکترونیکی و ارائه در پایگاه‌های مجازی، نمایش، اقتباس، تلخیص، تبدیل، ترجمه، عکس‌برداری، نقاشی، تهیه فیلم و تکثیر به هر شکل و نوع بدون کسب مجوز از این سازمان ممنوع است و متخلفان تحت پیگرد قانونی قرار می‌گیرند.

شابک ۲-۰۶۳۶-۰۵-۹۶۴ ISBN 964-05-0636-2

CarGeek.Live

CarGeek.Live

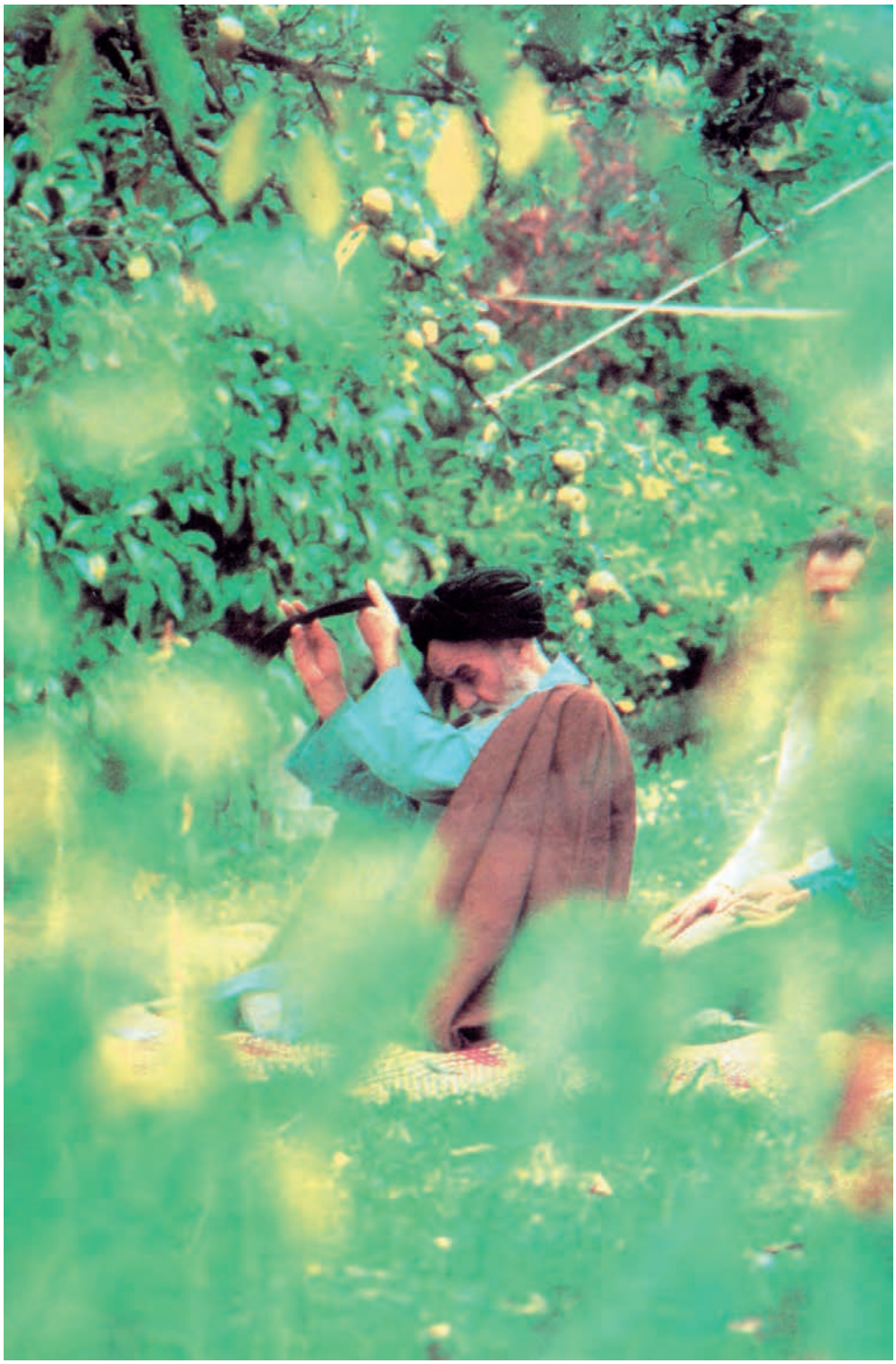

شما عزیزان کوشش کنید که از این وابستگی بیرون آیید و احتیاجات کشور خودتان را برآورده سازید، از نیروی انسانی ایمانی خودتان غافل نباشید و از اتکای به اجانب بپرهیزید.

امام خمینی(ره)

CarGeek.Live

CarGeek.Live

همکاران محترم و دانش‌آموزان عزیز :

پیشنهادات و نظرات خود را دربارهٔ محتوای این کتاب به نشانی تهران ـ صندوق پستی شمارهٔ ۴۸۷۴/۱۵ دفتر تألیف کتابهای درسی فنی و حرفه‌ای و کاردانش، ارسال فرمایند.

پیام‌نگار (ایمیل) info@tvoccd.sch.ir

وب‌گاه (وب‌سایت) www.tvoccd.sch.ir

CarGeek.Live

CarGeek.Live

احتیاط

اتصال و نصب ماشینهای یدک‌کش

هدف کلی

اتصال ادوات کشاورزی به تراکتور و انتقال آنها با رعایت اصول ایمنی.

هدفهای رفتاری : فراگیر پس از گذراندن این پیمانه مهارتی باید بتواند :

ـ ادوات کشاورزی را به تراکتور متصل کند.
ـ میل گاردان را برای تأمین نیروی دورانی مورد نیاز ادوات به تراکتور و ادوات متصل به آن، وصل کند.
ـ با استفاده از شیلنگ و رابط هیدرولیک، اتصال هیدرولیکی بین ادوات و تراکتور را برقرار نماید.
ـ اهرم‌های هیدرولیک تراکتور را به‌درستی به کار برد و با استفاده از آنها ادوات کشاورزی را کنترل کند.
ـ ادوات کشاورزی متصل به تراکتور را در حالت افقی تراز نماید.
ـ ادوات متصل به تراکتور را در وضعیت صحیح حرکت درجاده، قرار داده و آنها را با تراکتور جابجا کند.

جدول زمان‌بندی پیمانه مهارتی اتصال و نصب ماشین‌های یدک‌کش

واحد	عنوان	ساعت نظری	ساعت عملی
۱	اتصال ثابت و کششی	۲/۵	۷/۵
۲	اتصال سوار و نیمه‌سوار	۵/۵	۱۴/۵
۳	سیستم هیدرولیک تراکتور و کاربرد آن	۲	۶
۴	اتصال ادوات به محور انتقال نیرو	۲	۵
جمع		۱۲	۳۳
		۴۵	

CarGeek.Live

CarGeek.Live

احتیاط

فهرست

مقدمه	۱
پیش‌آزمون	۳
واحد کار اول : اتصال ثابت و اتصال کششی	۶
۱ـ۱ـ شناخت و کاربرد مالبند قابل تنظیم	۹
۱ـ۲ـ موارد ایمنی	۲۱
۱ـ۳ـ کاربرد مالبند متحرک (لق)	۲۳
۱ـ۴ـ کاربرد مالبند خودکار	۲۴
۱ـ۵ـ کاربرد مالبند هیدرولیکی	۲۶
۱ـ۶ـ کاربرد مالبند ثابت	۲۶
۱ـ۷ـ اتصال چند شاخه برق ماشین به پریز تراکتور	۲۷
آزمون واحد اول	۲۸
واحد کار دوم : اتصال سوار	۳۱
۲ـ۱ـ بازوی جانبی و روش تنظیم آن	۳۳
۲ـ۲ـ بازوی وسط و روش تنظیم آن	۴۱
۲ـ۳ـ طبقه‌بندی ادوات از نظر ابعاد نقاط اتصال	۴۲
۲ـ۴ـ روش اتصال ادوات سوار	۴۴
۲ـ۵ـ تنظیم ادوات سوار متصل به تراکتور	۴۸
۲ـ۶ـ هدایت تراکتور متصل به ادوات سوار	۵۰
۲ـ۷ـ روش بازکردن ادوات سوار از تراکتور	۵۱
۲ـ۸ـ مالبند بلند (مالبند اتصال سه نقطه)	۵۲
۲ـ۹ـ مالبند اتصال سریع	۵۳
۲ـ۱۰ـ اتصال ادوات سوار به تراکتور دوچرخ	۵۴
۲ـ۱۱ـ اتصال نیمه سوار	۵۵
آزمون واحد دوم	۵۷
واحد کار سوم : سیستم هیدرولیک تراکتور و کاربرد آن	۶۰
۳ـ۱ـ شناسایی و کاربرد اهرم‌های هیدرولیک	۶۱
۳ـ۲ـ خروجی‌های هیدرولیک و کاربرد آنها	۶۵
۳ـ۳ـ کاربرد سیستم هیدرولیک تراکتور MF ۲۸۵	۶۹
۳ـ۴ـ اتصال سیستم ترمز پی‌نورد به تراکتور	۷۳
آزمون واحد سوم	۷۴
واحد کار چهارم : اتصال ادوات به محور انتقال نیروی تراکتور	۷۶
۴ـ۱ـ اجزای تشکیل‌دهنده گاردان	۷۸
۴ـ۲ـ آماده کردن گاردان برای اتصال	۸۶
۴ـ۳ـ اتصال گاردان به تراکتور و ماشین	۹۰
۴ـ۴ـ نکات ایمنی در اتصال گاردان	۹۲
۴ـ۵ـ گاردان‌های مرکب	۹۳
۴ـ۶ـ انتقال نیرو به‌وسیله تسمه	۹۴
آزمون واحد چهارم	۹۵
آزمون نهایی	۹۶
جواب آزمون‌ها	۹۸
منابع	۹۹

CarGeek.Live

CarGeek.Live

احتیاط

مقدمه

امروزه با توسعه فن‌آوری در جهان، کشاورزی سنتی جای خود را به کشاورزی پیشرفته (مدرن) داده است.

کشاورزان از ماشین به منظور افزایش کمیت و کیفیت کار، به‌صورت روزافزون استفاده می‌کنند. در این میان، تراکتور به‌عنوان منبع تأمین نیروی مورد نیاز اکثر ماشین‌های کشاورزی برای جابجا کردن و به‌کارانداختن اجزاء و قطعات متحرک آنها به‌کار می‌رود. برای استفاده از اکثر ماشین‌های کشاورزی، باید آنها را به تراکتور متصل کنید. در این کتاب روش‌های مختلف اتصال ماشین‌های کشاورزی به تراکتور (اتصال کششی، نیمه سوار، سوار و اتصال ثابت) در واحد اول و دوم توضیح داده شده است. اتصال هیدرولیکی و اتصال گاردان بین تراکتور و ماشین‌های کشاورزی نیز در واحد سوم و چهارم کتاب آمده است.

لازم به ذکر است که فراگیر باید پس از تسلط کامل به رانندگی تراکتور، اقدام به فراگیری مطالب این کتاب نماید و در تمام مواقع فراگیری، مقررات عمومی مربوط به ایمنی و رانندگی را رعایت کند.

به‌عنوان یک دستور ایمنی و فنی، قابل توجه است که علاوه بر استفاده از مطالب این کتاب، قبل از کارکردن با تراکتور یا ادوات کشاورزی ابتدا کتابچه راهنمای تراکتور یا ادوات مورد نظر را مطالعه کنید و دستورات مندرج در آنها را در موقع کار رعایت کنید.

مؤلفان

CarGeek.Live

CarGeek.Live

مهارت: اتصال ماشینهای یدک‌کش **شماره شناسایی:** ۱ـ۱۰ـ۱۰۱ـ۱۰ـ۲	**پیمانه مهارتی:** اتصال و نصب ماشینهای یدک‌کش **شماره شناسایی:** ۱۱ـ۱۰ـ۱۰۱ـ۱۰ـ۲

احتیاط

پیش‌نیاز

ـ پیمانه مهارتی رانندگی تراکتور
ـ پیمانه مهارتی رانندگی تراکتور دوچرخ
ـ پیمانه مهارتی ابزارشناسی

وسایل و تجهیزات مورد نیاز

۱ـ تراکتور (مجهز به مالبند قابل تنظیم، خودکار و خروجی هیدرولیک)
۲ـ تراکتور دوچرخ
۳ـ ادوات کشاورزی شامل :
ـ گاوآهن سوار (یا هر وسیله سوار مشابه)
ـ هرس بشقابی (دیسک) کششی چرخدار مجهز به جک (یا هر وسیله کششی مشابه)
ـ کودپاش سوار (یا هر وسیله سوار مشابه مجهز به گاردان)
ـ پی‌نورد دوچرخ
۴ـ جعبه ابزار حاوی انواع آچار رینگی، تخت، . . .
۵ـ سه‌پایه برای قراردادن در زیر ادوات
۶ـ موانع برای مشخص کردن مسیر در رانندگی (مخروطی)
ـ **مکان آموزشی:** مزرعه، هانگار، محوطه مسطح بدون مانع برای رانندگی
ـ **وسایل کمک آموزشی:** اسلاید، فیلم ویدیویی

توجه مهم:

۱ـ فراگیر پس از گذراندن این پیمانه مهارتی درصورتی که گواهینامه رانندگی تراکتور نداشته باشد، مجاز به رانندگی با تراکتور در جاده نیست.

۲ـ از نظر قوانین راهنمایی و رانندگی، فراگیری رانندگی هر وسیله نقلیه موتوری باید تحت نظر مربی واجد شرایط انجام گیرد.

CarGeek.Live

CarGeek.Live

مهارت: اتصال ماشینهای یدک‌کش **شماره شناسایی:** ۱ـ۱۰ـ۱۰۱ـ۱۰ـ۲	**پیمانه مهارتی:** اتصال و نصب ماشینهای یدک‌کش **شماره شناسایی:** ۱۱ـ۱۰ـ۱۰۱ـ۱۰ـ۲

احتیاط

پیش‌آزمون

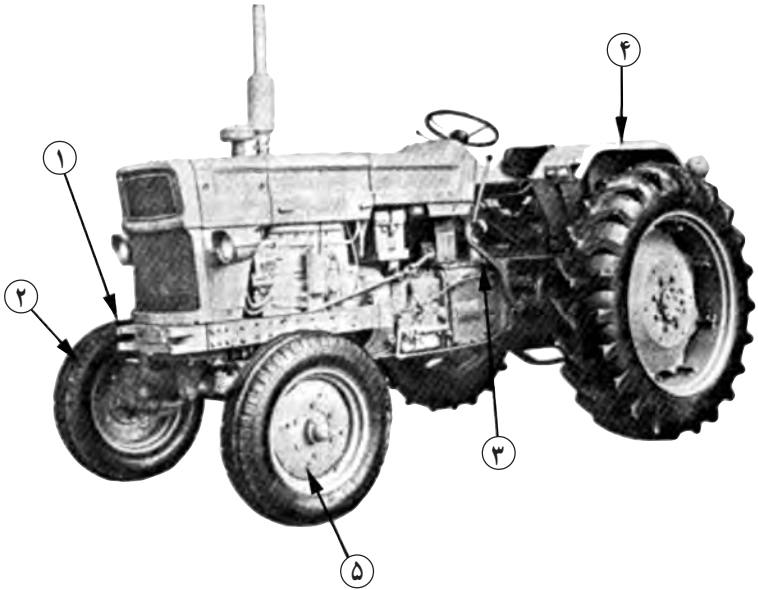

۱ـ نام قطعات مشخص شده در شکل زیر را در جلو شماره مربوطه بنویسید. ۲/۵

۱ـ

۲ـ

۳ـ

۴ـ

۵ـ

نمای تراکتور U۶۵۰M از سمت چپ

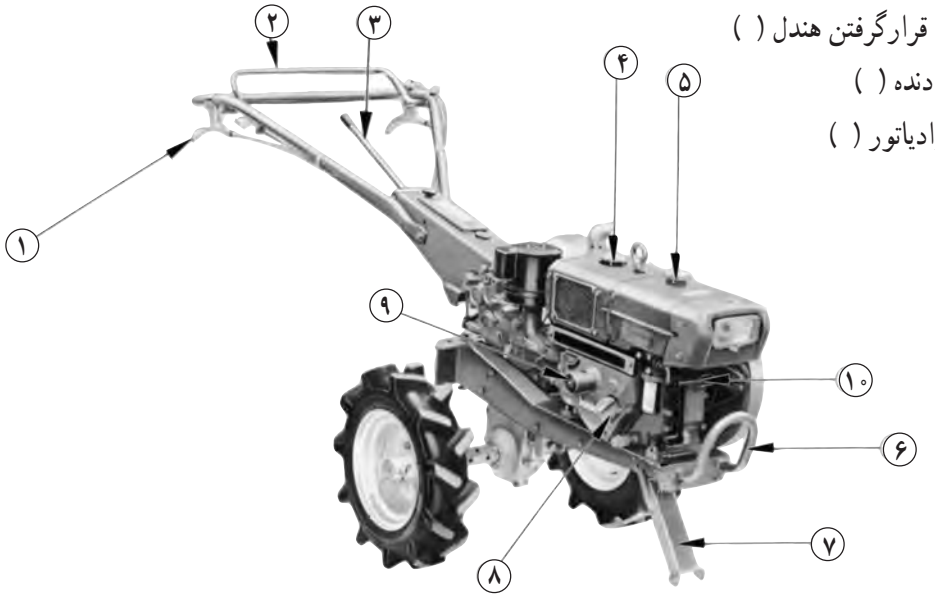

۲ـ با توجه به شکل زیر شماره هر قطعه را در مقابل اسم آن بنویسید. ۲/۵

الف ـ در مخزن سوخت ( )

ب ـ جک ( )

ج ـ محل قرارگرفتن هندل ( )

د ـ دسته دنده ( )

هـ ـ در رادیاتور ( )

نمای راست تراکتور دوچرخ کوبوتا

CarGeek.Live

CarGeek.Live

احتیاط

۳ـ کدامیک از موارد زیر مربوط به سیستم برق تراکتور نیست؟

الف ـ ترموستات ب ـ چراغ شارژ ج ـ آفتومات د ـ باتری

۴ـ کدامیک از پدال‌های زیر در زیر پای چپ راننده قرار می‌گیرد؟

الف ـ ترمز ب ـ کلاچ ج ـ قفل دیفرانسیل د ـ گاز

۵ـ در کدامیک از تراکتورهای زیر سه وضعیت دنده عقب وجود دارد؟

الف ـ JD۳۱۴۰ ب ـ U۶۵۰M ج ـ MF۲۸۵ د ـ ب و ج هردو

۶ـ اگر محور انتقال نیرو در حالت درجا کار کند، در چه وضعیتی قرار گرفته است؟

الف ـ ترمز ب ـ چرخ گرد ج ـ خلاص د ـ موتور گرد

۷ـ برای کار در برنج‌کاری از چه نوع چرخی در تراکتور دوچرخ استفاده می‌شود؟

الف ـ آهنی پهن ب ـ فلزی کم عرض ج ـ لاستیکی د ـ نیمه باتلاقی

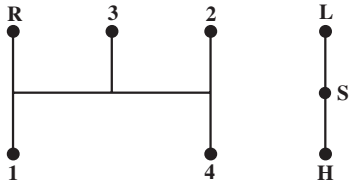

۸ـ شکل مقابل مربوط به وضعیت دنده کدام تراکتور است؟

الف ـ U۶۵۰M

ب ـ JD۳۱۴۰

ج ـ MF۲۸۵

د ـ تراکتور دوچرخ

۹ـ با توجه به شکل سؤال ۸ کدام مورد غلط است؟

الف ـ L ـ وضعیت دنده سنگین ب ـ H ـ وضعیت دنده سبک

ج ـ R ـ وضعیت دنده عقب د ـ S ـ وضعیت دنده پارک

۱۰ـ کدامیک از چراغ‌های زیر، در تراکتورها معمولاً ۴ عدد است؟

الف ـ چراغ ترمز ب ـ چراغ راهنما ج ـ چراغ خطر د ـ چراغ کار شبانه

۱۱ـ در کدامیک از حالت‌هایی که درجه آب نشان می‌دهد راندن تراکتور اشکال ندارد؟

الف ـ Cold ب ـ Hot ج ـ Run د ـ الف و ج هردو

۱۲ـ در کدامیک از تراکتورهای زیر معمولاً محور انتقال نیرو حالت خلاص ندارد؟

الف ـ تراکتور دوچرخ ب ـ JD۳۱۴۰ ج ـ MF۲۸۵ د ـ U۶۵۰M

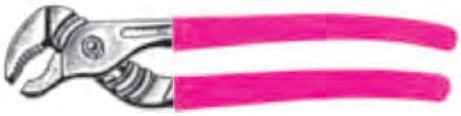

۱۳ـ نام ابزار زیر کدام است؟

الف ـ انبردست محور لغزان ب ـ انبر قفلی ج ـ انبر کلاغی د ـ انبردست معمولی

CarGeek.Live

CarGeek.Live

احتیاط

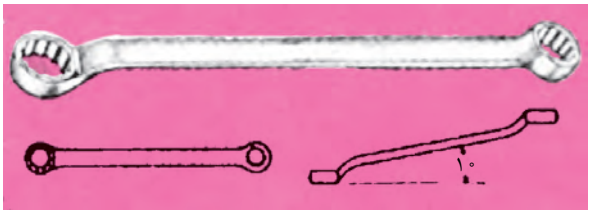

۱۴ــ نام آچار زیر کدام است؟

الف ــ آچار تخت　ب ــ آچار یکسر رینگی　ج ــ آچار رینگی قوس‌دار (کمانی)　د ــ آچار رینگی سرکج

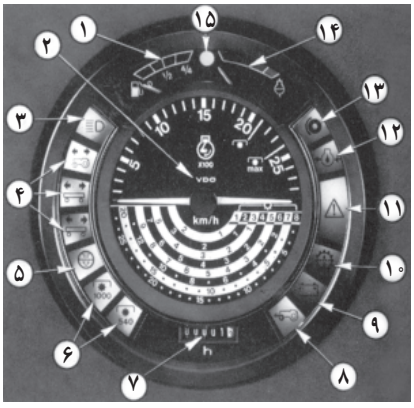

۱۵ــ در شکل زیر کدام شماره نشان‌دهنده درجه آب موتور است؟

الف ــ ۵　ب ــ ۱۲　ج ــ ۱　د ــ ۱۴

۱۶ــ در شکل مربوط به سؤال ۱۵ شماره ۸ نشان‌دهنده کدام مورد است؟

الف ــ چراغ جلو روشن است　ب ــ حرکت به سمت جلو

ج ــ درگیربودن دیفرانسیل جلو　د ــ بکسل شدن تراکتور

۱۷ــ برای متوقف کردن تراکتور دوچرخ از ..... استفاده می‌شود.

الف ــ اهرم کلاچ اصلی　ب ــ دسته گاز　ج ــ اهرم وضعیت　د ــ اهرم تعویض دنده

۱۸ــ سوئیچ استارت در تراکتور MF۲۸۵ چند حالت دارد؟

الف ــ ۱　ب ــ ۲　ج ــ ۳　د ــ ۴

جواب‌های صحیح آزمون نظری در صفحه ۹۸ داده شده است. نمره قبولی از پیش آزمون نظری ۹ است.
درصورتی که نمره ۹ را کسب نکنید، لازم است مطالب پیش‌نیازها را مجدداً مطالعه کنید.

آزمون عملی

۱ــ تراکتور دوچرخ را روشن کنید و در مسیر مستقیم رانندگی کنید. (۱۰ نمره)	۵ دقیقه
۲ــ بازدیدهای اولیه قبل از روشن کردن موتور تراکتور را انجام دهید. (۴ نمره)	۳ دقیقه
۳ــ در شعاع حداقل (کوتاه‌ترین مسیر) با تراکتور دور بزنید. (۶ نمره)	۳ دقیقه

CarGeek.Live

CarGeek.Live

احتیاط

واحد کار اول

اتصال ثابت و اتصال کششی

۱۱۱ـ۱۰ـ۱۰۱ـ۱۰ـ۲

CarGeek.Live

CarGeek.Live

مهارت: اتصال ماشینهای یدک‌کش **شماره شناسایی:** ۱ـ۱۰ـ۱۰۱ـ۱۰ـ۲	**پیمانه مهارتی:** اتصال و نصب ماشینهای یدک‌کش **شماره شناسایی:** ۱۱ـ۱۰ـ۱۰۱ـ۱۰ـ۲	**واحد کار:** اتصال ثابت و اتصال کششی **شماره شناسایی:** ۱۱۱ـ۱۰ـ۱۰۱ـ۱۰ـ۲

واحد کار اول

۱ــ اتصال ثابت و اتصال کششی

کلیات

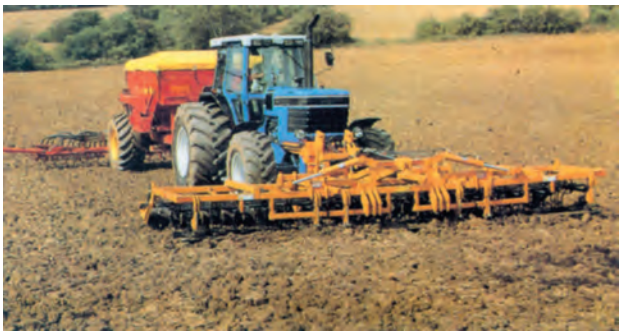

برای اولین بار تراکتور برای به‌کارانداختن قسمت‌های متحرک ماشین‌های ساکن مانند خرمنکوب در مزارع به‌کار گرفته شد. پس از آن، در اثر تحول تدریجی و پیشرفت‌های ایجاد شده ادوات کشاورزی دیگری ساخته شدند که توسط تراکتور در مزرعه به حرکت درمی‌آیند و کارهای مختلف کشاورزی را انجام می‌دهند. این ادوات به روش‌های مختلف زیر به تراکتور متصل می‌شوند :

اتصال ثابت، اتصال کششی، اتصال سوار، اتصال نیمه سوار.

شکل ۱ــ۱ــ تراکتور ادوات مختلف را در مزرعه به‌کار می‌اندازد.

اتصال ثابت

برخی از ادوات مانند بیل هیدرولیکی، ماشین برداشت نیشکر و ... به‌علت اینکه مدت زیادی باید روی تراکتور بسته باشند، به‌صورت ثابت با پیچ و مهره روی تراکتور بسته می‌شوند. البته این ادوات معمولاً مخصوص یک نوع تراکتور مشخص طراحی و ساخته می‌شوند و معمولاً نمی‌توانید آن‌را روی تراکتورهای دیگر متصل کنید.

برای اتصال این ادوات ضمن مراجعه به کتابچه راهنمای تراکتور و ماشین، معمولاً به کمک افراد دیگر و در بعضی مواقع به جرثقیل نیاز دارید.

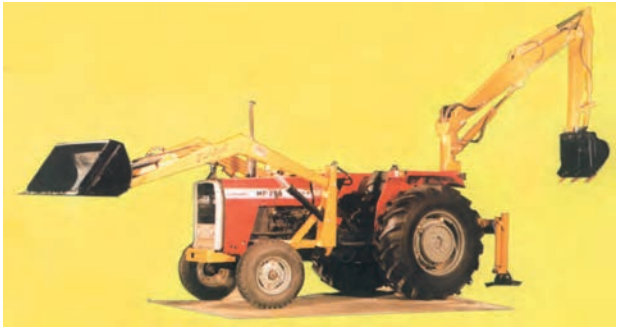

الف

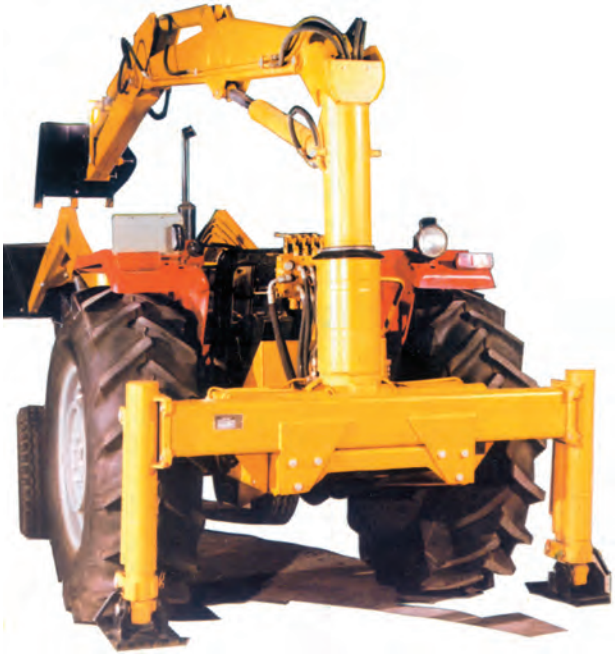

ب

شکل ۲ــ۱

CarGeek.Live

CarGeek.Live

مهارت: اتصال ماشینهای یدک‌کش **شماره شناسایی:** ۱ـ۱۰ـ۱۰۱ـ۱۰ـ۲	**پیمانه مهارتی:** اتصال و نصب ماشینهای یدک‌کش **شماره شناسایی:** ۱۱ـ۱۰ـ۱۰۱ـ۱۰ـ۲	**واحد کار:** اتصال ثابت و اتصال کششی **شماره شناسایی:** ۱۱۱ـ۱۰ـ۱۰۱ـ۱۰ـ۲

برای این نوع اتصال باید به کتابچه راهنمای آن ماشین مراجعه کنید و در اینجا توضیح بیشتری داده نمی‌شود.

اتصال کششی

تعداد زیادی ازماشین‌های کشاورزی مخصوصاً ماشین‌های سنگین به‌صورت کششی به تراکتورمتصل می‌شوند. دراین بخش اتصال کششی را به‌طور مشروح مطالعه خواهید کرد.

تعریف اتصال کششی: در این روش، ادوات کشاورزی در یک نقطه به نام **مالبند** به تراکتور متصل شده و به‌دنبال تراکتور کشیده می‌شوند.

در اتصال کششی ماشین متصل به تراکتور می‌تواند متناسب با ناهمواریهای زمین بالا و پایین حرکت کند و در صورت دور زدن به چپ و راست برود.

برخی از ادوات مانند پی‌نورد (تریلر)، ماله فرنگی (شکل ۲۸ـ۱) و ... به‌صورت کششی به تراکتور متصل می‌شوند.

قبل از اتصال ادوات کششی به تراکتور، لازم است انواع مالبند را شناخته و کاربرد هریک را بدانید.

تعریف مالبند: مکانیسمی (سازوکاری) است که ادوات را به محرک (دام، تراکتور و ...) متصل می‌کند.

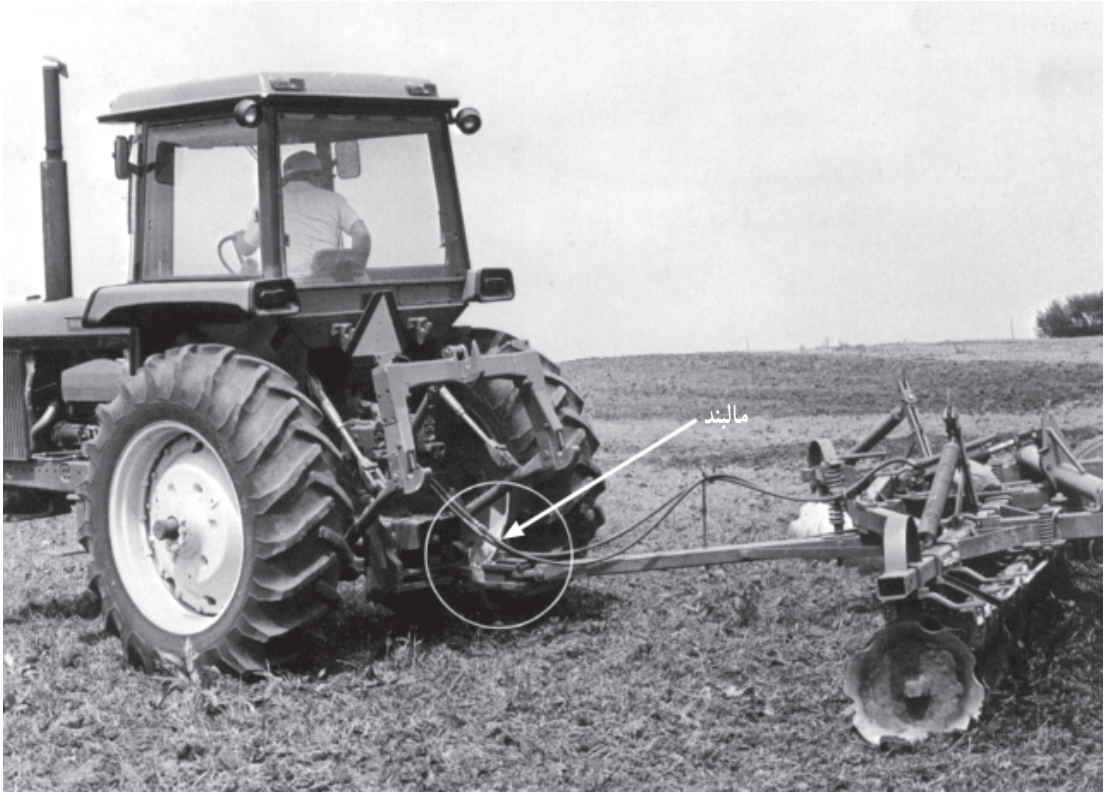

برخی از انواع مالبندهای تراکتور که مخصوص ادوات کششی هستند عبارتند از :

- مالبند قابل تنظیم
- مالبند متحرک
- مالبند خودکار
- مالبند هیدرولیکی
- مالبند ثابت

شکل ۳ـ۱ـ هرس بشقابی (دیسک) و مالبند

CarGeek.Live

CarGeek.Live

مهارت: اتصال ماشینهای یدک‌کش **شماره شناسایی:** ۱ـ۱۰ـ۱۰۱ـ۱۰ـ۲	**پیمانه مهارتی:** اتصال و نصب ماشینهای یدک‌کش **شماره شناسایی:** ۱۱ـ۱۰ـ۱۰۱ـ۱۰ـ۲	**واحد کار:** اتصال ثابت و اتصال کششی **شماره شناسایی:** ۱۱۱ـ۱۰ـ۱۰۱ـ۱۰ـ۲

۱ـ۱ـ شناخت و کاربرد مالبند قابل تنظیم

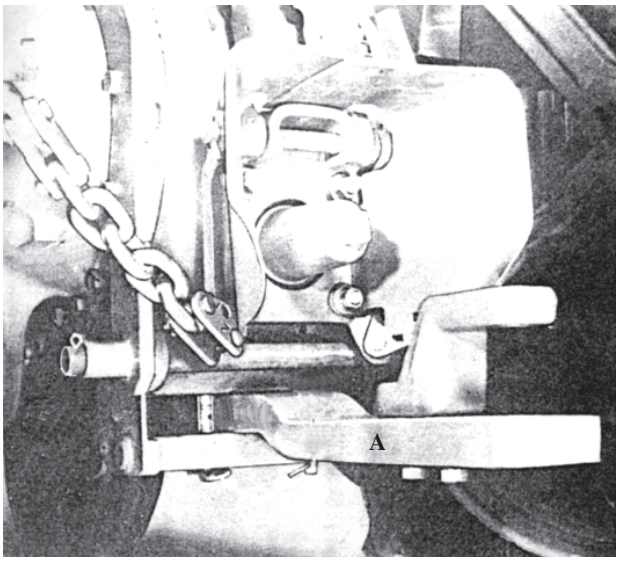

مالبند قابل تنظیم، برای کشیدن انواع ادوات کششی پشت تراکتوری مخصوصاً آنهایی که به محور انتقال نیرو متصل می‌شوند، به کار می‌رود.

شکل ۴ـ۱ـ مالبند قابل تنظیم در تراکتور MF۲۸۵

۱ـ۱ـ۱ـ تنظیم مالبند قابل تنظیم:

الف ـ تنظیم وضعیت عرضی (زاویه استقرار): متناسب با شرایط کار و نوع ماشین، مالبند را می‌توانید در وضعیت وسط یا افست* قرار دهید.

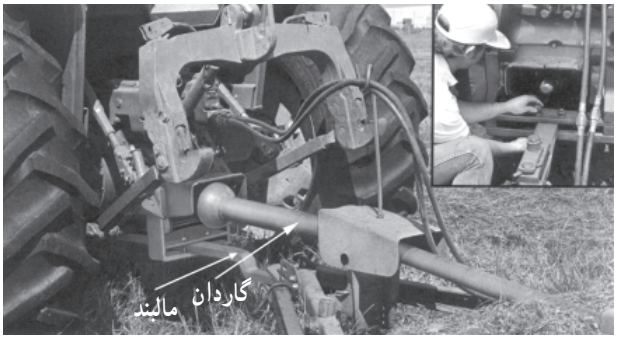

اکثر ادوات کششی، زمانی که به مالبند قابل تنظیم متصل می‌شوند، لازم است مالبند در وضعیت وسط قرار گرفته باشد، مخصوصاً اگر ادوات به محور انتقال نیرو وصل شوند وضعیت وسط مالبند مانع از وارد شدن فشار به گاردان ماشین می‌شود. (شکل ۵ـ۱)

شکل ۵ـ۱ـ مالبند در وضعیت ثابت و وسط

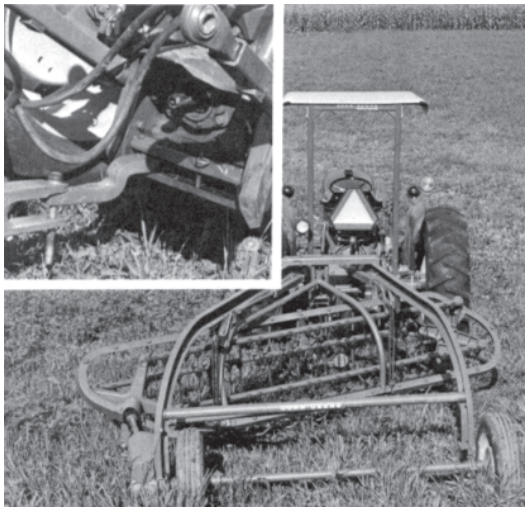

برخی دیگر از ادوات باید به‌نحوی به تراکتور متصل شوند که در سمت چپ و یا راست تراکتور (متناسب با نوع ماشین و شرایط کار) کار کنند. با تنظیم مالبند می‌توانید به این وضعیت برسید. (شکل ۶ـ۱)

شکل ۶ـ۱ـ وضعیت افست

در مورد ادوات سنگین مانند هرس بشقابی کششی (دیسک کششی) که نیاز نباشد ماشین دقیقاً در پشت تراکتور حرکت کند، مالبند را در وضعیت غیرثابت قرار دهید؛ در این وضعیت مالبند می‌تواند آزادانه به طرف چپ و یا راست حرکت کند. درنتیجه هدایت تراکتور در سرپیچ‌ها راحت‌تر خواهد بود.

* افست: وضعیتی است که ماشین در عقب و نه در امتداد طولی تراکتور بسته می‌شود. (شکل ۷ـ۱ـ الف)

CarGeek.Live

CarGeek.Live

مهارت: اتصال ماشینهای یدک‌کش **شماره شناسایی:** ۱ـ۱۰ـ۱۰۱ـ۱۰ـ۲	**پیمانه مهارتی:** اتصال و نصب ماشینهای یدک‌کش **شماره شناسایی:** ۱۱ـ۱۰ـ۱۰۱ـ۱۰ـ۲	**واحد کار:** اتصال ثابت و اتصال کششی **شماره شناسایی:** ۱۱۱ـ۱۰ـ۱۰۱ـ۱۰ـ۲

احتیاط

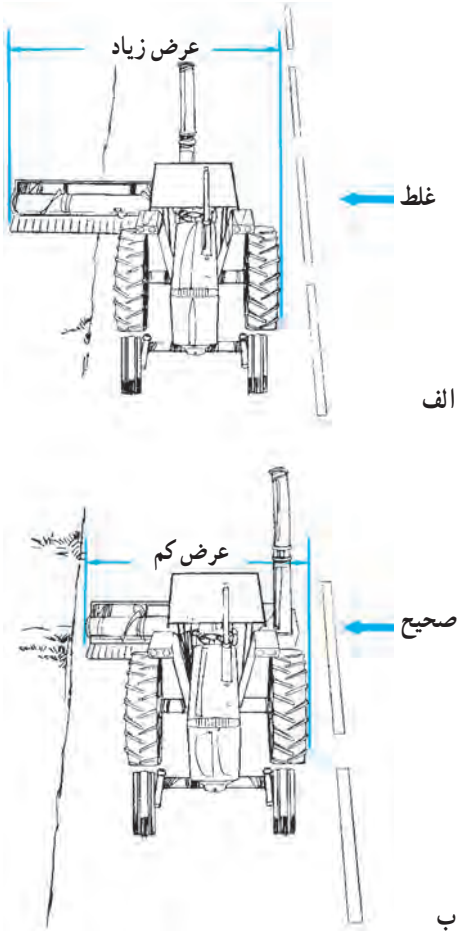

توجه کنید اگر با ادوات کششی متصل به تراکتور وارد جاده می‌شوید باید ماشین را در موقعیتی قرار دهید که در پشت تراکتور حرکت کند.

این‌کار را می‌توانید با استفاده از مالبند قابل تنظیم و در اکثر ادوات روی مالبند خود ماشین انجام دهید.

شکل ۷ـ۱

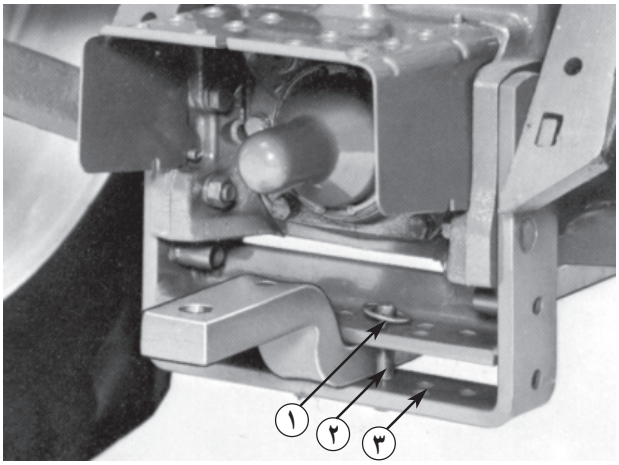

روش تنظیم:

۱ـ موتور تراکتور را خاموش کرده و در وضعیت دنده سنگین قرار دهید و پس ازکشیدن ترمز دستی از تراکتور پیاده شوید.

۲ـ خار نگهدارندهٔ ۱ و سپس پین ۲ را از طرفین مالبند باز کنید.

۳ـ مالبند را در وضعیت مورد نظر قرار دهید. (وسط، افست، غیرثابت)

۴ـ پین و خار آن را نصب کنید.

شکل ۸ـ۱

CarGeek.Live

CarGeek.Live

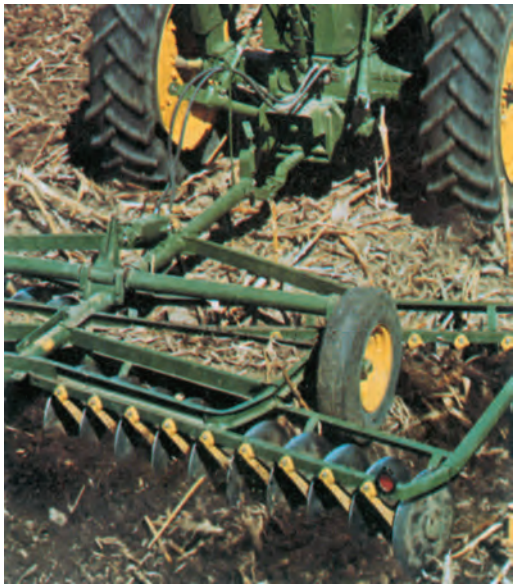

ب ــ تنظیم طول مالبند: درصورتی که طول مالبند ماشین بلند باشد، (شکل ۳ــ۱) برای اینکه طول کل تراکتور و ماشین زیاد نشود مالبند را در حالت کوتاه قرار دهید (شکل ۱۱ــ۱) و اگر طول مالبند ماشین کوتاه است (شکل ۹ــ۱) مالبند تراکتور را در حالت بلند (شکل ۱۰ــ۱) تنظیم کنید. این وضعیت مانع از برخورد ماشین به چرخ‌های عقب در موقع دورزدن می‌شود.

شکل ۹ــ۱

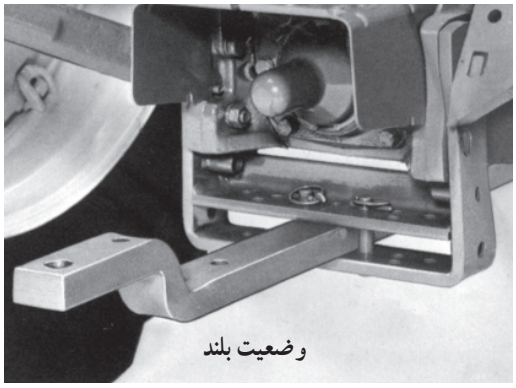

درصورتی که مالبند در حالت بلند تنظیم شده است، نباید ادواتی را به تراکتور متصل کنید که بار روی مالبند ازحداکثر مجاز تجاوز کند.

شکل ۱۰ــ۱

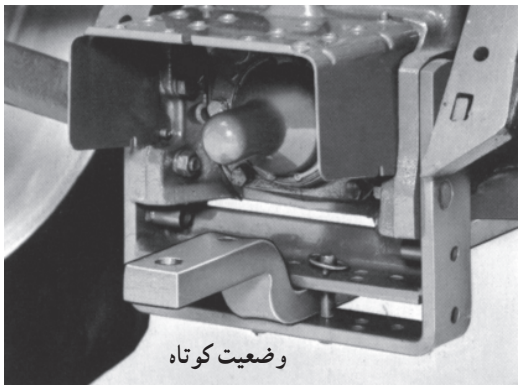

در تراکتور مسی فرگوسن مدل ۲۸۵ (MF۲۸۵) ماکزیمم بار عمودی* مجاز روی مالبند در حالت کوتاه (فاصله پین تا محور انتقال نیرو ۲۵۴mm) ۱۶۳۳kg و در حالت بلند (فاصله پین تا محور انتقال نیرو ۳۵۶mm) ۱۱۷۹kg است.

شکل ۱۱ــ۱

* منظور بار عمودی استاتیکی است.

CarGeek.Live

CarGeek.Live

احتیاط

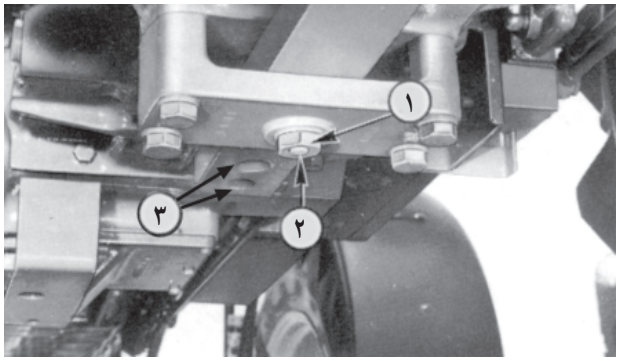

روش تنظیم (در تراکتور جاندیر مدل ۳۱۴۰):

۱ـ تراکتور را خاموش کرده در دنده سنگین قرار دهید و ترمز دستی را بکشید. و از تراکتور پیاده شوید.

۲ـ در زیر بدنه تراکتور، انتهای مالبند به‌وسیله پین و یا پیچ و مهره مهار شده است، ابتدا خار فنری را بکشید. (یا مهره ۱ را باز کنید)

۳ـ پین قفل‌کننده را پایین کشیده خارج کنید.

۴ـ مالبند را به جلو یا عقب برده و در یکی از سه وضعیت مناسب (۳) قرار دهید.

۵ـ پین و خار را در محل خود نصب کنید.

شکل ۱۲ـ۱

تنظیم طول مالبند در تراکتور MF۲۸۵: تنظیم طول مالبند در این تراکتور مشابه تراکتورهای دیگر نیست لذا تنظیم مالبند این تراکتور نیز توضیح داده می‌شود.

۱ـ تراکتور را خاموش کرده در دنده سنگین قرار داده ترمز دستی را بکشید و از تراکتور پیاده شوید.

۲ـ پین (۱) را درآورید.

۳ـ پین نگهدارنده (۳) را از محل خود خارج کنید.

احتیاط: با خارج شدن پین (۳) انتهای قاب مالبند به پایین می‌افتد.

۴ـ پین مرکزی مالبند (۲) را از قسمت زیر به بالا فشار دهید.

۵ـ طول مالبند را با انتخاب یکی از دو سوراخ تعبیه شده تنظیم کنید.

۶ـ پین مرکزی مالبند را جا بیندازید.

۷ـ قاب مالبند را بلند کرده و پین نگهدارنده (۳) را در محل خود قرار دهید.

۸ـ پین نگهدارنده (۱) را در محل خود نصب کنید.

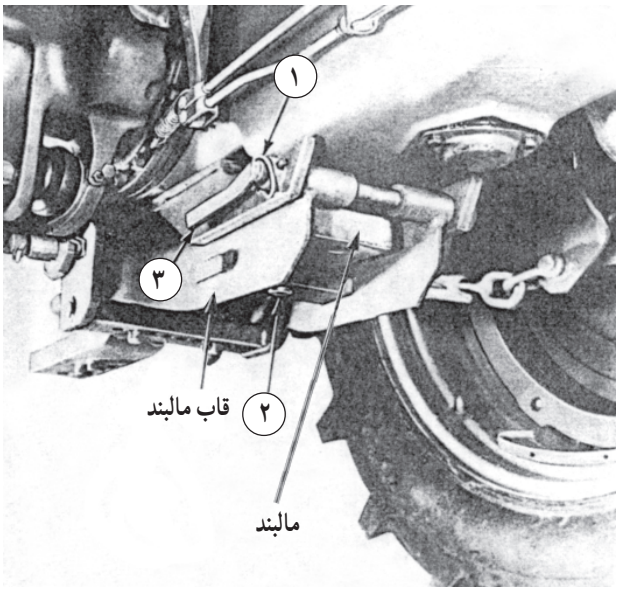

طول مالبند قابل تنظیم در تراکتور U۶۵۰M ثابت است.

شکل ۱۳ـ۱

CarGeek.Live

CarGeek.Live

مهارت: اتصال ماشینهای یدک‌کش **شماره شناسایی:** ۱ـ۱۰ـ۱۰۱ـ۱۰ـ۲	**پیمانه مهارتی:** اتصال و نصب ماشینهای یدک‌کش **شماره شناسایی:** ۱۱ـ۱۰ـ۱۰۱ـ۱۰ـ۲	**واحد کار:** اتصال ثابت و اتصال کششی **شماره شناسایی:** ۱۱۱ـ۱۰ـ۱۰۱ـ۱۰ـ۲

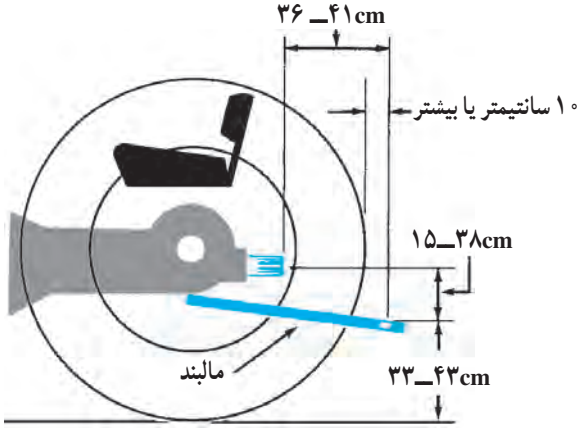

ج ــ تنظیم ارتفاع مالبند: متناسب با ادوات، لازم است ارتفاع مالبند را تنظیم کنید. درصورتی که ادوات به محور انتقال نیرو نیز وصل شود، باید ارتفاع مالبند نسبت به محور انتقال نیرو که به‌صورت استاندارد معین شده، تنظیم شود.

شکل ۱۴ــ۱ــ اندازه استاندارد فاصله مالبند از محور انتقال نیرو در تراکتورهای گروه ۲

مالبند را باید به‌نحوی تنظیم کنید که گاردان در حین کار به مالبند تراکتور یا ماشین گیر نکند.

روش تنظیم (در تراکتور جاندیر) (شکل ۱۲ــ۱):

۱ــ تراکتور را خاموش کنید و در دنده سنگین قرار دهید و ترمزدستی را بکشید و از تراکتور پیاده شوید.

۲ــ پین مهار مالبند را از زیر بدنه تراکتور باز کنید.

۳ــ مالبند را وارونه کنید.

۴ــ پین را در محل خود ببندید.

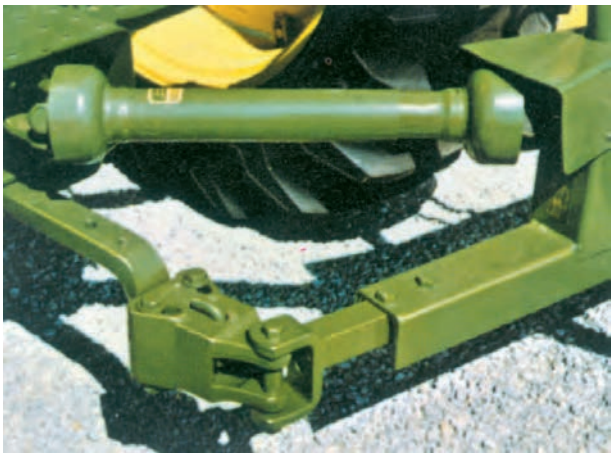

در تراکتور JD۳۱۴۰ فقط دو حالت (از نظر ارتفاع) قابل تنظیم است. ولی در تراکتور MF۲۸۵ ارتفاع مالبند را در چهار وضعیت می‌توان تنظیم کرد.

شکل ۱۵ــ۱ــ مالبند در حالت بلند و ارتفاع کم

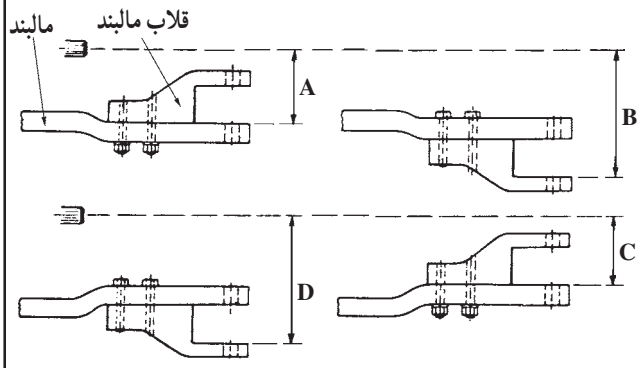

روش تنظیم ارتفاع مالبند در تراکتور MF۲۸۵:

۱ــ تراکتور را خاموش کنید و در دندهٔ سنگین قرار دهید و ترمزدستی را بکشید و از تراکتور پیاده شوید.

۲ــ پیچ‌های اتصال قلاب به مالبند را باز کنید. (A)

۳ــ قلاب را از زیر ببندید. (B)

۴ــ مالبند را از قاب مالبند جدا و به‌طور وارونه نصب کنید. (C)

۵ــ قلاب مالبند را بازکرده و از زیر ببندید. (D)

شکل ۱۶ــ۱ــ وضعیت‌های مالبند قابل تنظیم از نظر ارتفاع در تراکتور MF۲۸۵

CarGeek.Live

CarGeek.Live

مهارت: اتصال ماشینهای یدک‌کش **شماره شناسایی:** ۱ـ۱۰ـ۱۰۱ـ۱۰ـ۲	**پیمانه مهارتی:** اتصال و نصب ماشینهای یدک‌کش **شماره شناسایی:** ۱۱ـ۱۰ـ۱۰۱ـ۱۰ـ۲	**واحد کار:** اتصال ثابت و اتصال کششی **شماره شناسایی:** ۱۱۱ـ۱۰ـ۱۰۱ـ۱۰ـ۲

۲ـ۱ـ۱ـ هدایت تراکتور به عقب برای اتصال کششی:

قبل از اقدام به اتصال ادوات کششی به تراکتور، بهتر است تمرین زیر را انجام دهید، تا به هدایت تراکتور به سمت ماشین مسلط شوید.

۱ـ تراکتور را در زمین صاف متوقف کنید.

۲ـ میله‌ای به بلندی ۸۰cm انتخاب کنید و در پشت تراکتور به فاصله ۳ متری از مالبند به‌طور عمودی روی زمین قرار دهید. (برای این کار می‌توانید از یک سه‌پایه استفاده کنید.)

۳ـ با حرکت مستقیم با دنده عقب سعی کنید مالبند تراکتور را به ۱۵ سانتیمتری میله نزدیک کنید و سپس تراکتور را متوقف کنید.

۴ـ با حرکت آهسته، مالبند را هربار در حدود ۵ سانتیمتر به میله نزدیک‌تر کنید. در مرحله سوم مالبند را آهسته به میله تکیه دهید.

درصورتی که مالبند محکم به میله برخورد کند و آن‌را بیندازد، مجدداً تراکتور را سه متر به جلو ببرید و پس از استقرار مجدد میله، بندهای ۳ و ۴ عملیات را تکرار کنید.

هدایت تراکتور به سمت عقب و نزدیک کردن مالبند به میله را یک‌بار دیگر در مسیر مشخص‌شده انجام دهید.

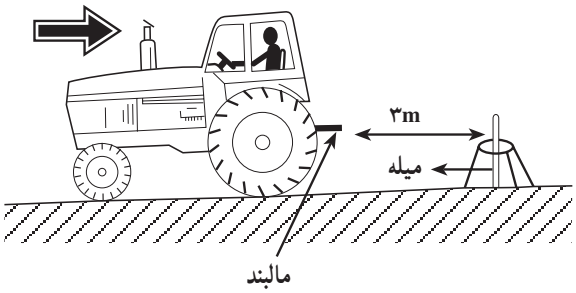

شکل ۱۷ـ۱

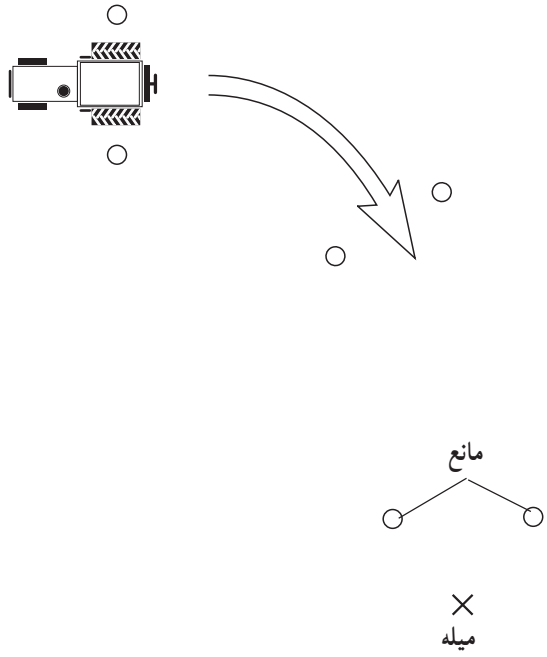

شکل ۱۸ـ۱

CarGeek.Live